Nombre:

Curso:

Fecha:

Comparaciones entre medidas

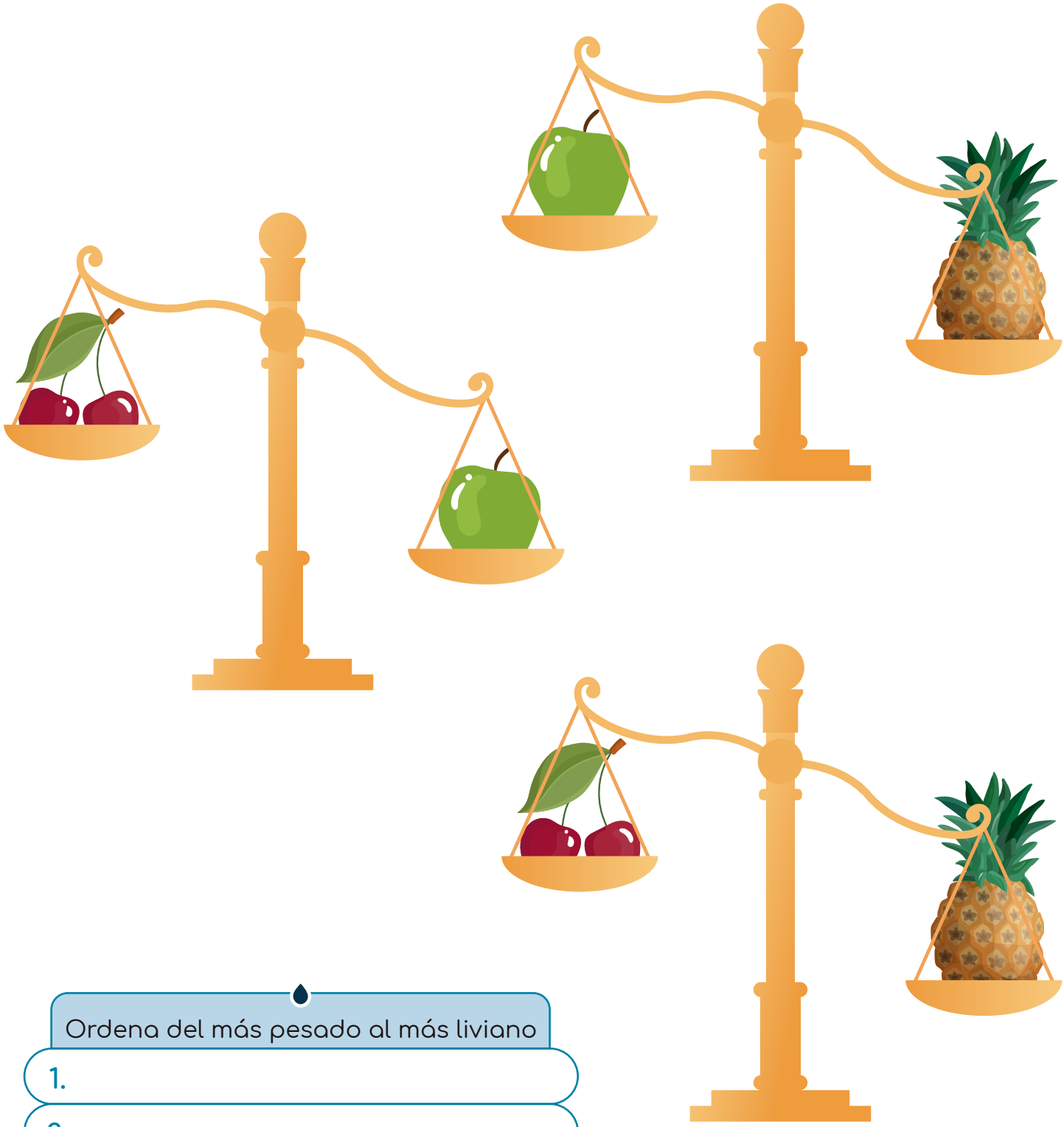

Ordena del más pesado al más liviano

1.

2.

3.

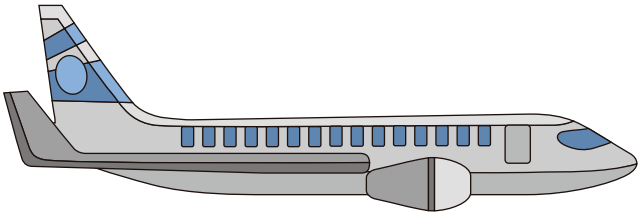

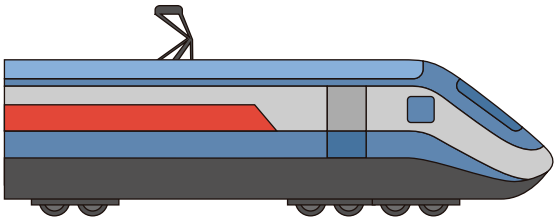

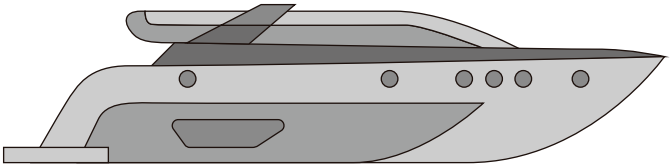

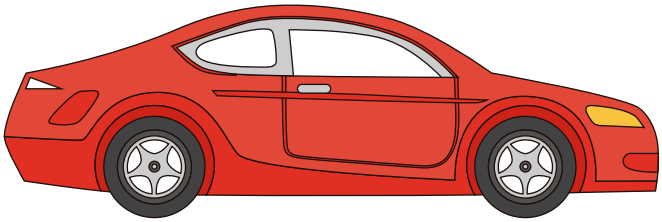

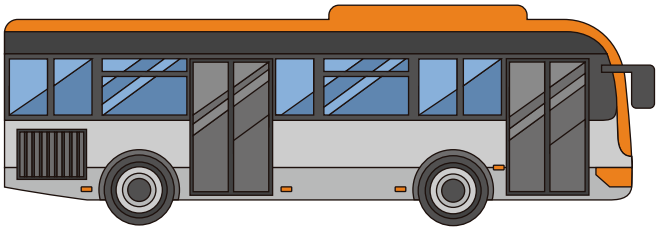

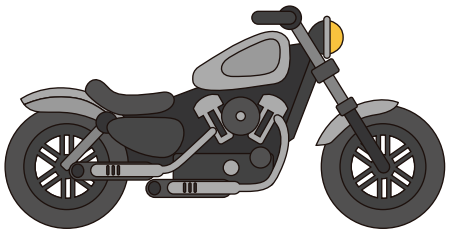

Ordena del más liviano al más pesado

1.

2.

3.

4.

5.

6.

Escribe 5 elementos pesados y cinco elementos livianos, luego dibújalos

Pesados	Livianos
1.	1.
2.	2.
3.	3.
4.	4.
5.	5.
6.	6.

Hoja de respuestas

Ordena del más pesado al más liviano

1. Piña
2. Manzana
3. Cereza

Ordena del más liviano al más pesado

1. Moto
2. Carro
3. Camión
4. Barco
5. Tren
6. Avión