Nombre:

Curso:

Fecha:

Comparando frutas

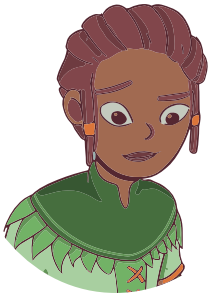

La hechicera Mae quiere descubrir cuál cantidad es mayor, cuál es menor y cuáles son iguales; ayúdala resolviendo los siguientes ejercicios

Escribe si los conjuntos de fruta son iguales o diferentes, si hay más o menos y escribe en cuál:

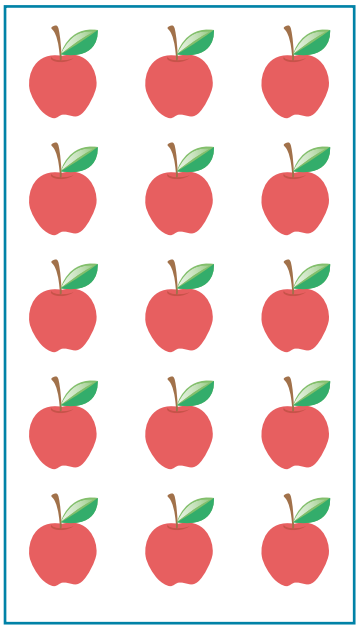

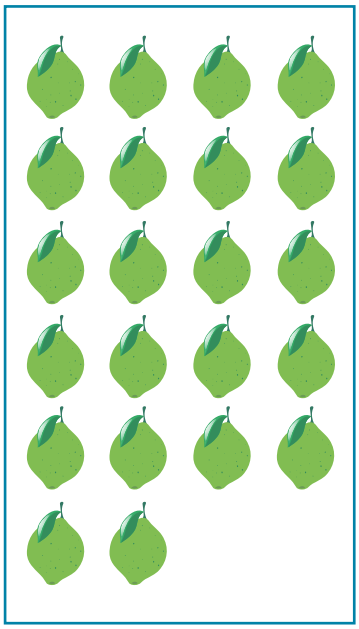

Hay más peras que manzanas porque 22 es más grande que 15.

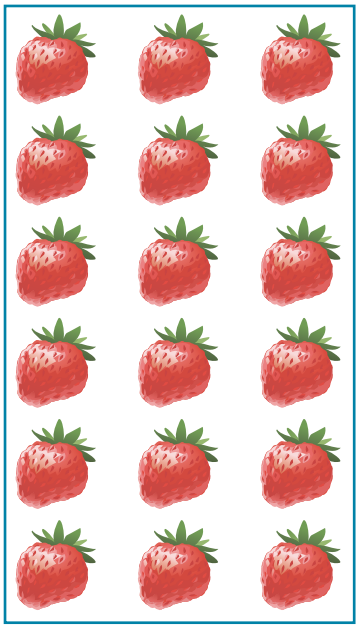

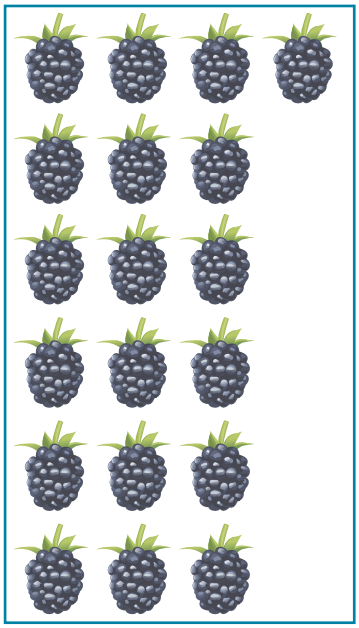

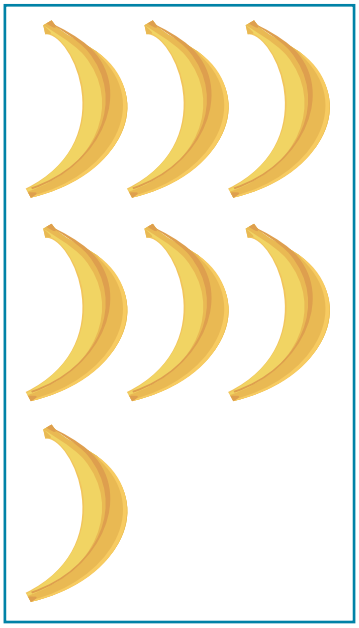

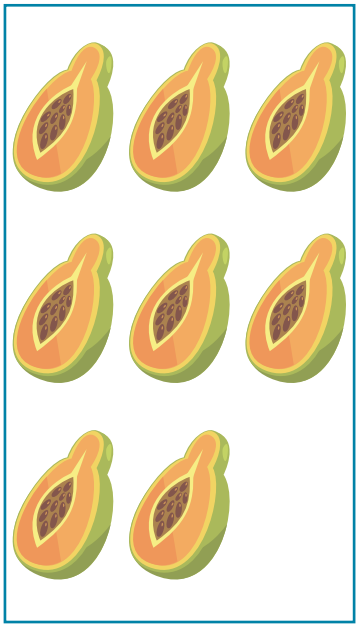

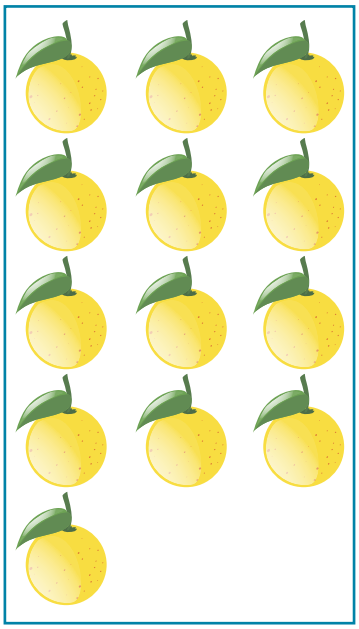

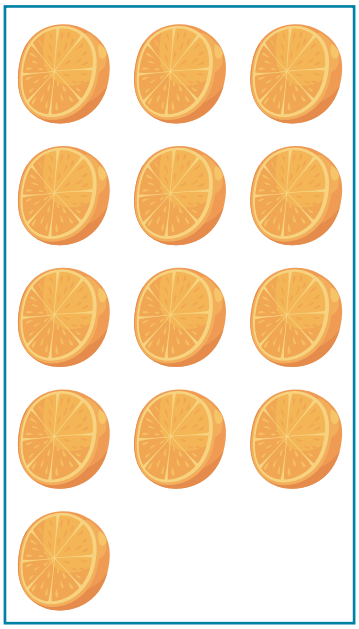

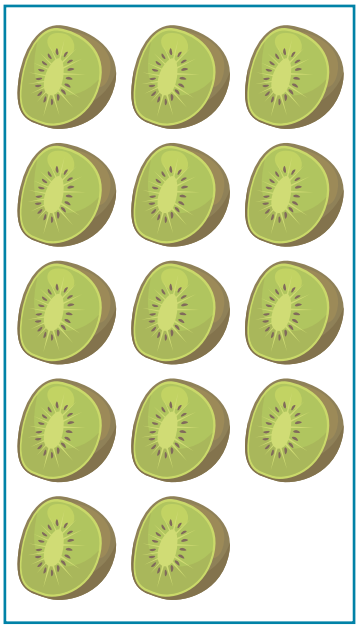

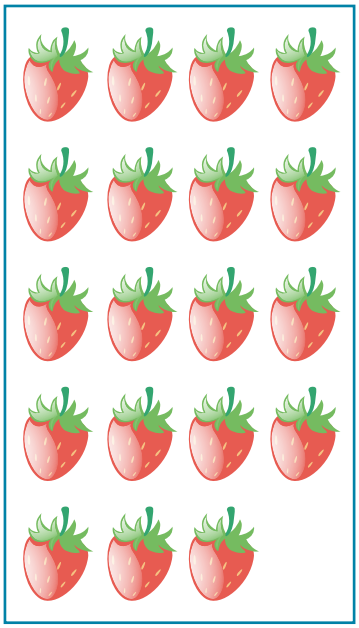

Hoja de respuestas

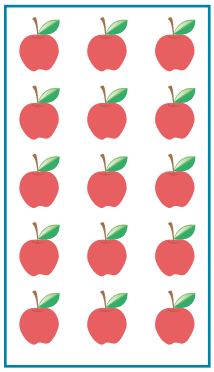	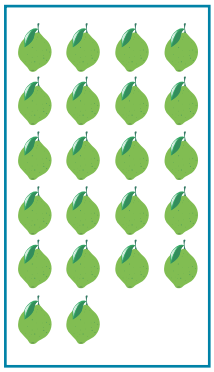	Hay más peras que manzanas porque 22 es más grande que 15.
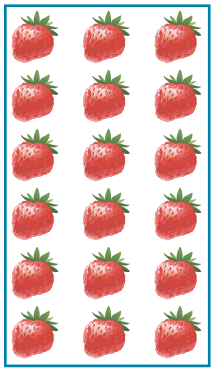	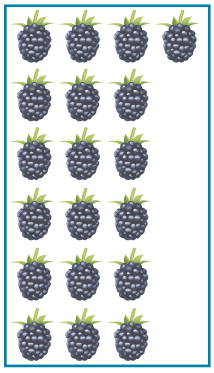	Hay menos fresas que moras (hay más moras que fresas).
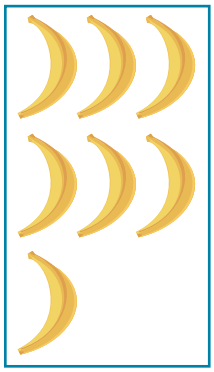	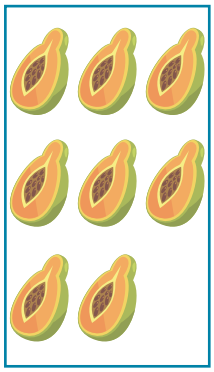	Hay menos bananas que papayas (hay más papayas que bananas).
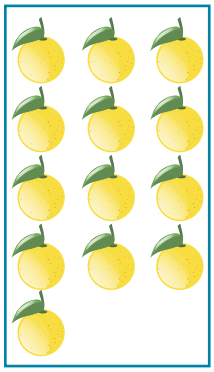	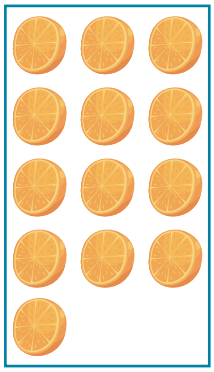	Hay la misma cantidad de naranjas que de mandarinas.
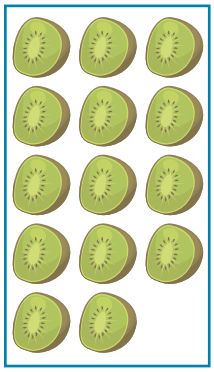	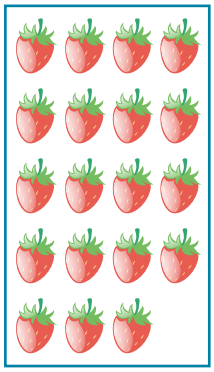	Hay menos kiwis que fresas (hay más fresas que kiwis).